لوحة الرموز في الضرب

الاسم : _____

في اللوحة التالية تم استبدال الاعداد بالرموز ، حاول ان تعرف قيمة كل رمز في اللوحة :

30	=	◆	×	▲
		×		×
24	=	★	×	☢
		=		=
		18		40

الحل :

	=	▲		=	☢
	=	★		=	◆

جميع الحقوق محفوظة لموقع مُجَمّع الرياضيات © math2012.com