لوحة الرموز في الضرب

الاسم : _____

في اللوحة التالية تم استبدال الاعداد بالرموز ، حاول ان تعرف قيمة كل رمز في اللوحة :

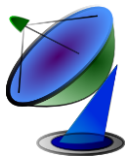	×	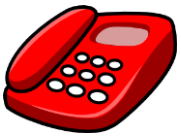	=	16
×		×		
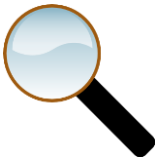	×	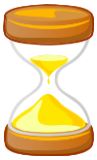	=	35
=		=		
56		10		

الحل :

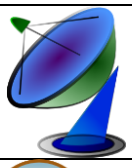	=		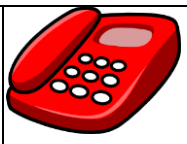	=	
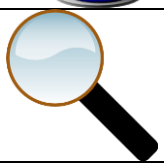	=		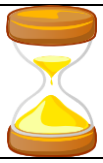	=	

جميع الحقوق محفوظة لموقع مُجَمّع الرياضيات © math2012.com