لوحة رموز في ضرب الكسور - 2

الاسم : _____

في اللوحة التالية تم استبدال الكسور بالرموز ، حاول ان تعرف قيمة كل رمز في اللوحة :

★	×	▲	=	$\frac{1}{12}$
×		×		
◎	×	📡	=	$\frac{2}{35}$
=		=		
$\frac{1}{10}$		$\frac{1}{21}$		

الحل :

◎	=		📡	=	
▲	=		★	=	

جميع الحقوق محفوظة لموقع مُجَمّع الرياضيات © math2012.com

جميع الحقوق محفوظة لموقع مُجَّمّع الرياضيات © math2012.com