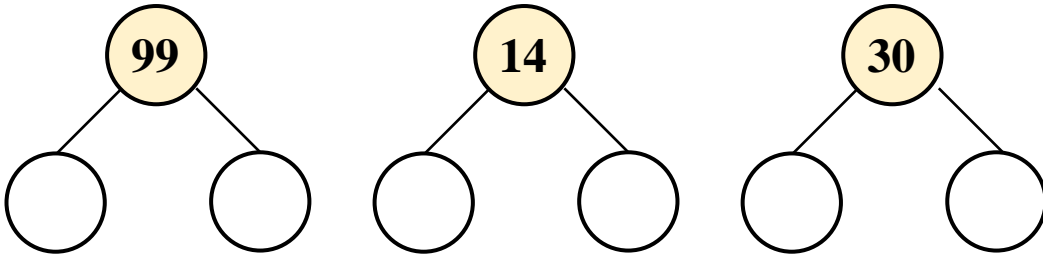
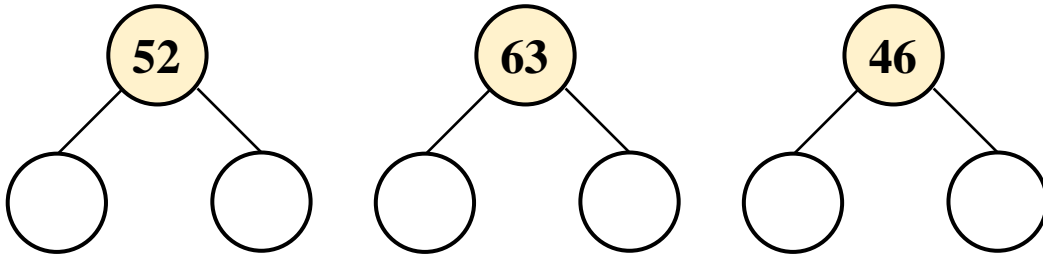
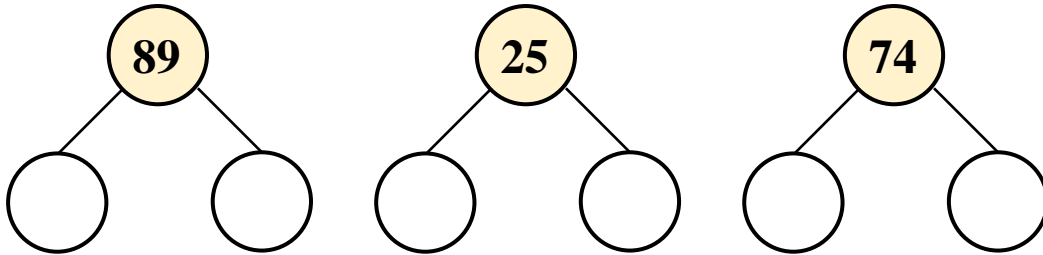
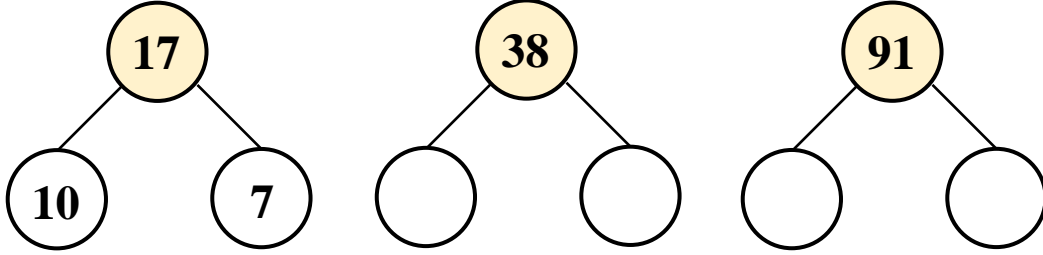




الاعداد الطبيعية حتى 100 – المبنى العشري

الاسم: _____ الصف: _____

فكك الاعداد التالية بحسب المبنى العشري لعشرات وآحاد



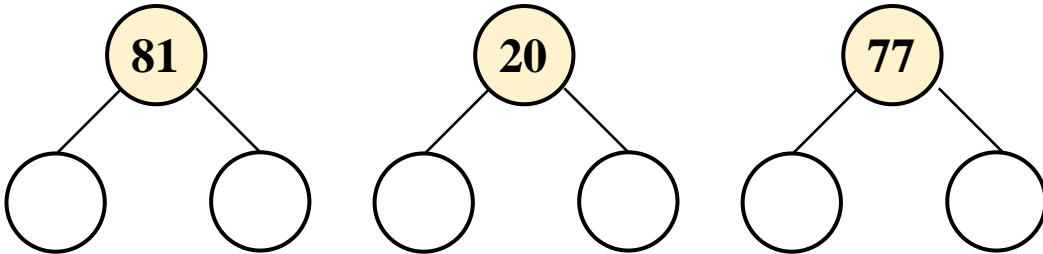
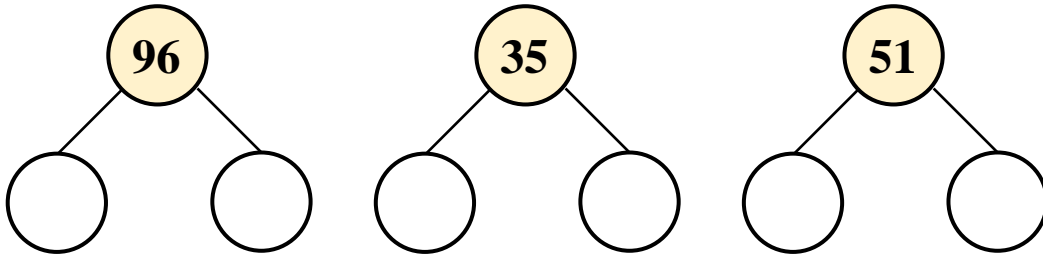

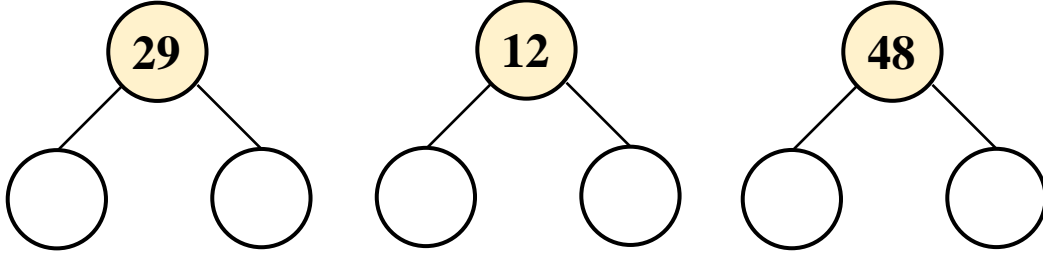
عملاً مُمتعاً



الاعداد الطبيعية حتى 100 – المبنى العشري

الاسم: _____ الصف: _____

فكك الاعداد التالية بحسب المبنى العشري لعشرات وآحاد



عملاً مُمتعاً



للمزيد من المواد في الرياضيات انضم الى قناة مجمع الرياضيات في الواتس اب
اضغط على الرابط التالي او امسح الباركود



للدخول الى صفحة المواد حسب المنهاج في مجمع الرياضيات اضغط هنا او امسح
الباركود

